Dominó

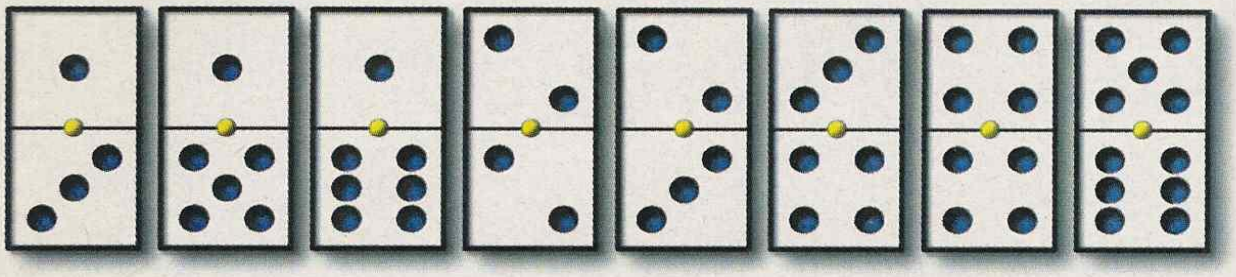

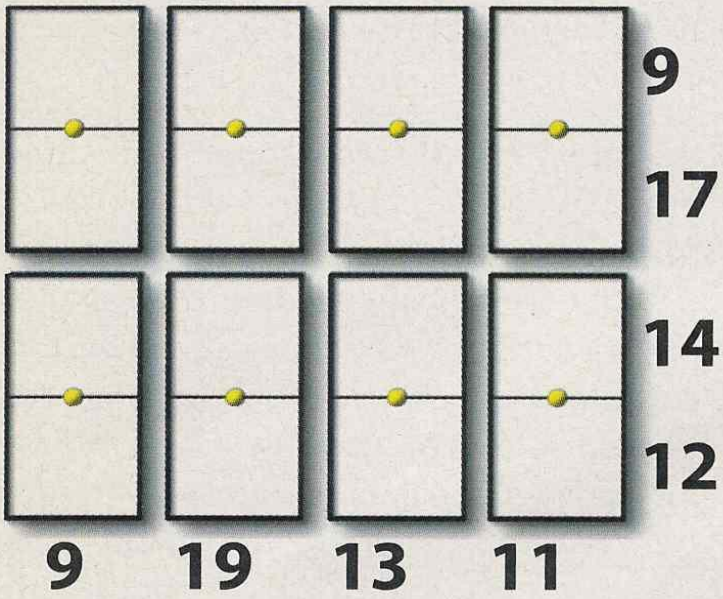

Disponga las ocho fichas de dominó de arriba en los lugares correspondientes de la figura de la izquierda, de modo que se cumplan las sumas de los puntos verticales y horizontales indicados en sus márgenes.